Arbeitsblätter : Rechnen mit Geld im Zahlenraum 100

Einleitung:

Bei der Erstellung der Arbeitsblätter basierte ich mich auf das Prinzip des Dienes-Material, da ich mit diesem Material bei dyskalkulen Kindern viele Forschritte erziele.

Die Beziehungen zwischen Einern und Zehnern und der Zahl Hundert werden schnell erkannt, da die Kinder die Einerwürfel zu Zehnerstangen und diese zu Hundertplatten bündeln können. Nach Einführung des Materials lässt sich das Addieren und Subtrahieren von einstelligen und zweistelligen Zahlen sowie ganzen Zehnern anschaulich üben.

Rechenmaterial:

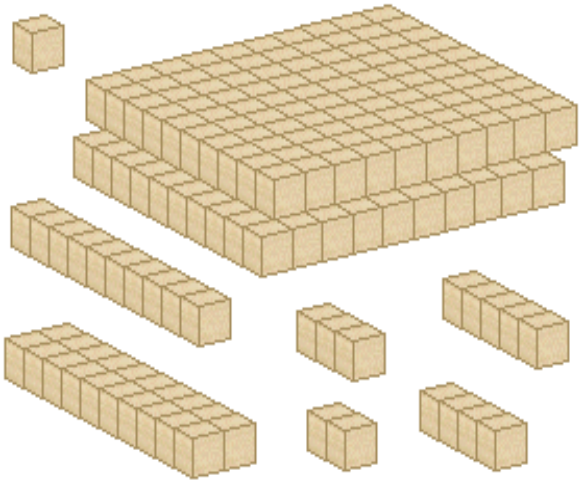

Bilddarstellung:

Hundertplatte: ■

Zehner: |

Einer: ●

1. Darstellung der Zehner und Einer mit Cent

Anleitung: Die Bilder auf stärkerem Papier ausdrücken, laminieren und zerschneiden.
Die Karten werden gut vermischt auf dem Tisch verteilen. Das Kind soll nun jeweils die vier zusammengehörenden Kärtchen richtig nebeneinander legen.

28	2Z8E	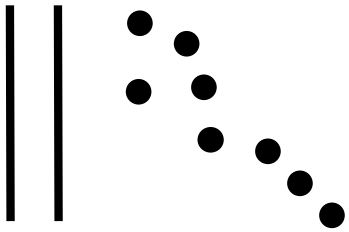	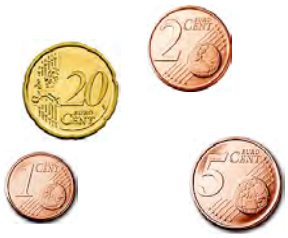
52	5Z2E	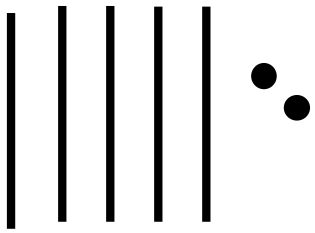	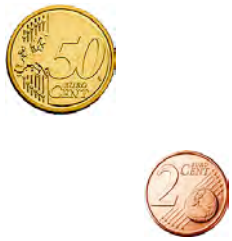
64	6Z4E	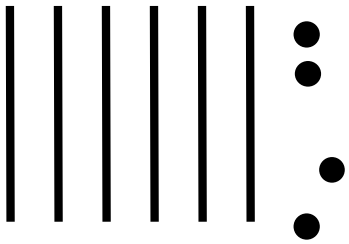	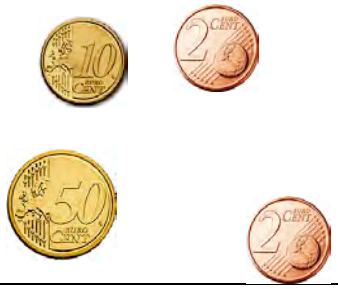
13	1Z3E	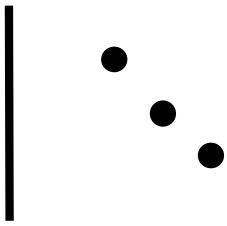	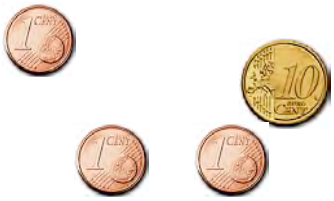
95	9Z5E	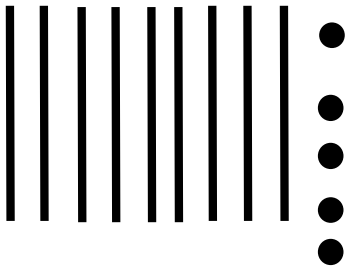	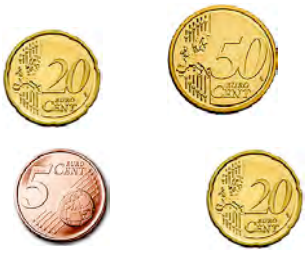
81	8Z1E	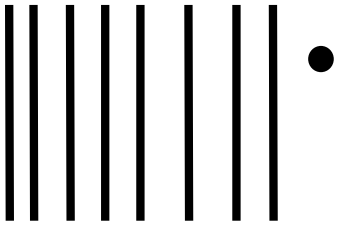	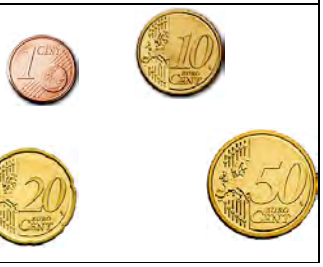

47	4Z7E	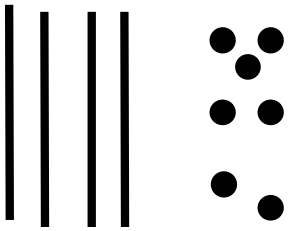	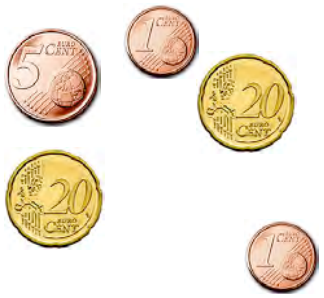
78	7Z8E	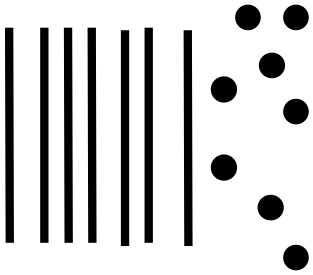	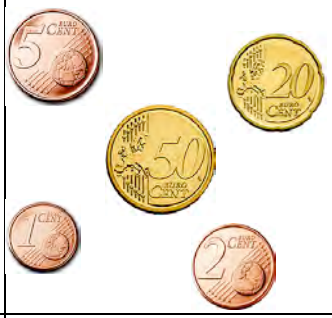
33	3Z3E	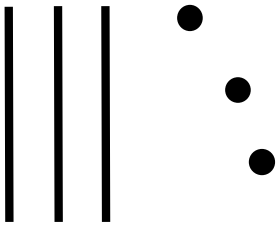	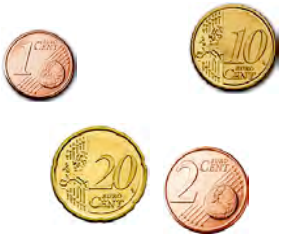
16	1Z6E	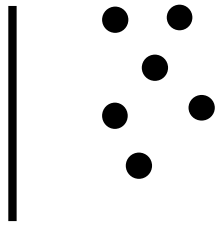	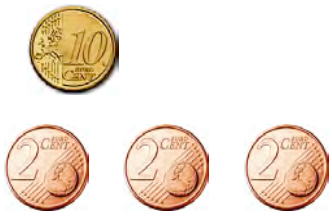
22	2Z2E	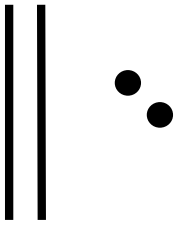	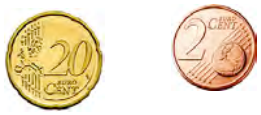
41	4Z1E	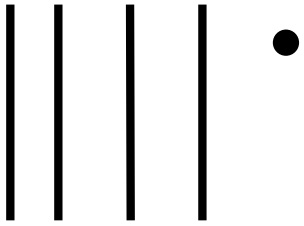	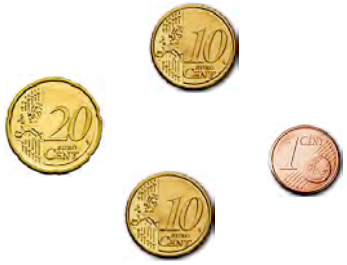

2. Darstellung der Zehner und Einer mit Euro

Anleitung: Die Bilder auf stärkerem Papier ausdrücken, laminieren und zerschneiden.
Die Karten werden gut vermischt auf dem Tisch verteilen Das Kind soll nun jeweils die vier zusammengehörenden Kärtchen richtig nebeneinander legen.

22	2Z2E	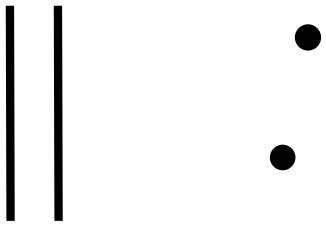	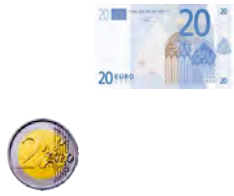
56	5Z6E	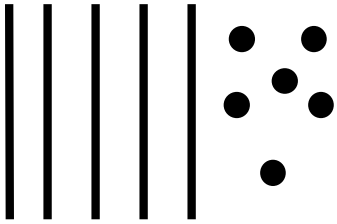	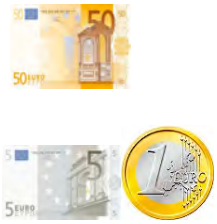
67	6Z7E	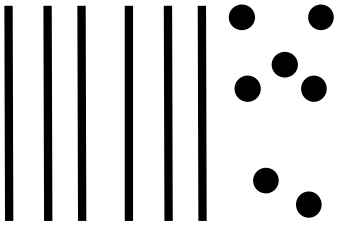	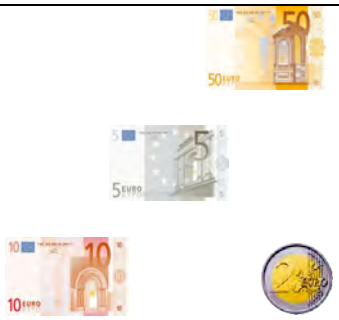
11	1Z1E	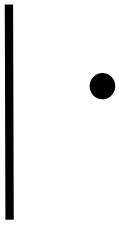	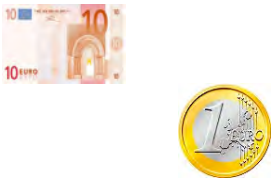
93	9Z3E	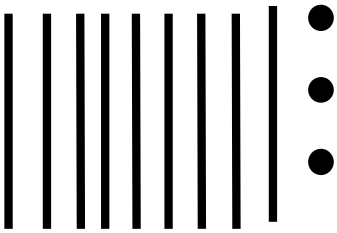	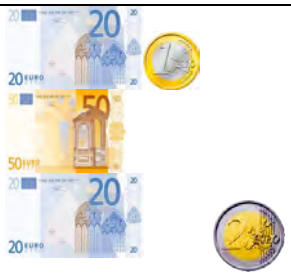
80	8Z	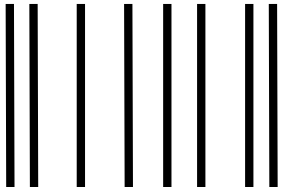	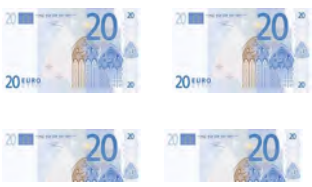

44	4Z4E		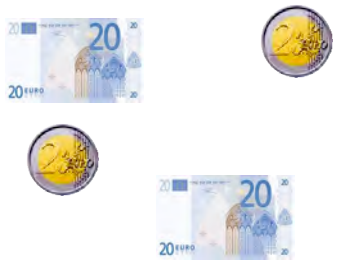
71	7Z1E		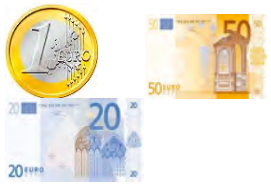
39	3Z9E		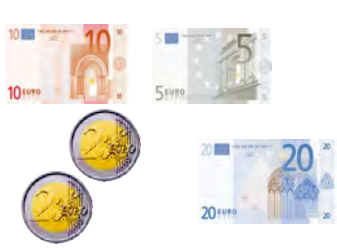
12	1Z2E		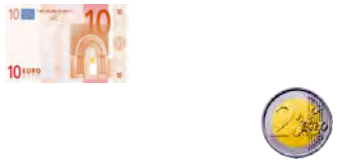
25	2Z5E		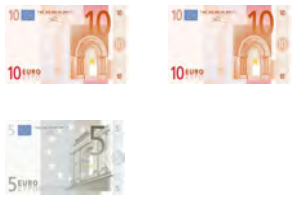
46	4Z6E		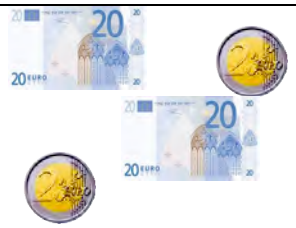

2. Münzen legen

Zahl	Darstellung **Z**ehner **E**iner	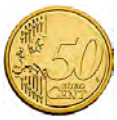	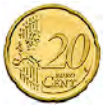	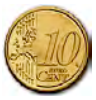	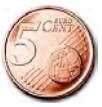	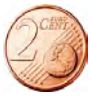	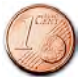
70	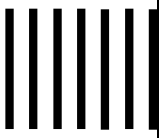						
14	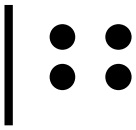						
38							
25							
83							
45							
91							
37							

3. Scheine und Münzen legen

Zahl	Darstellung **Z**ehner **E**iner	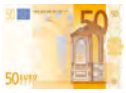	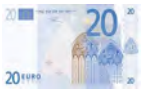	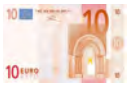	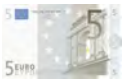	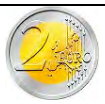	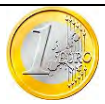
52	||||:|					
11	| •						
36							
24							
83							
48							
96							
77							

4. Addition und Subtraktion (ohne Zehnerüberschreitung)

Stelle die Zehner und Einer im Kästchen dar, schreibe die Rechnung auf und rechne aus!

Addition: ZE + E

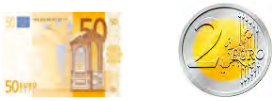	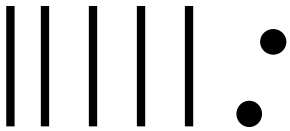	52€ +5€ =___
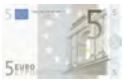	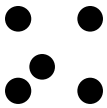	

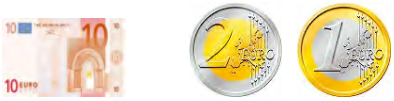		___€ +___€ =___
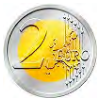		

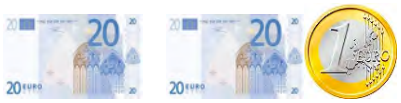		___€ +___€ =___
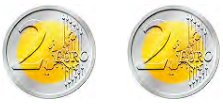		

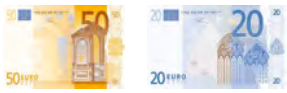		___€ +___€ =___
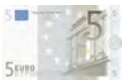		

Addition: ZE + ZE

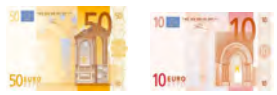	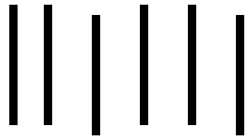	60€ +16€ =___
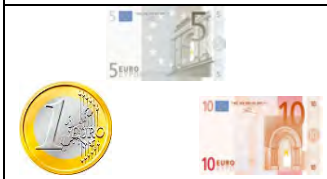	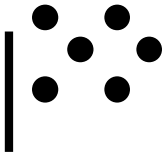	

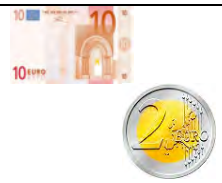		___€ +___€ =___
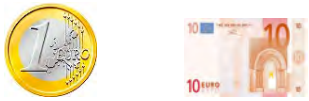		

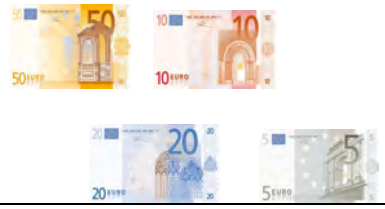		___€ +___€ =___
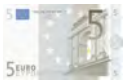		

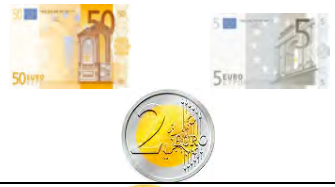		___€ +___€ =___
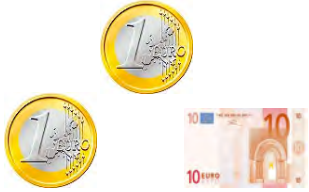		

Subtraktion ZE - E

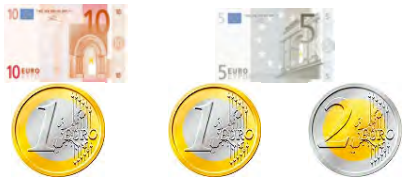	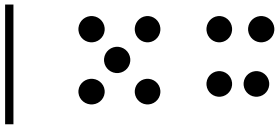	19€ - 8€ =_____
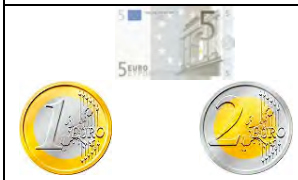	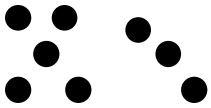	

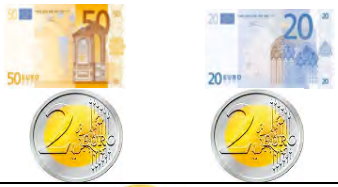		____€ - ____€ =____
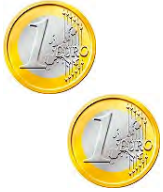		

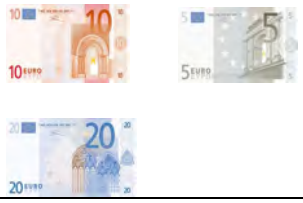		____€ - ____€ =____
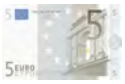		

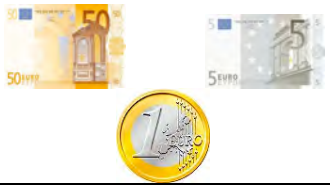		____€ - ____€ =____
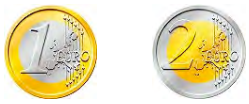		

Subtraktion: ZE - ZE

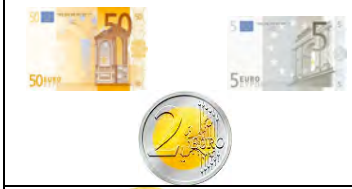	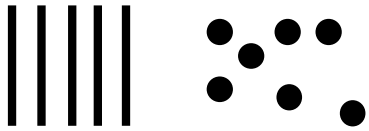	57€ - 12€ =___
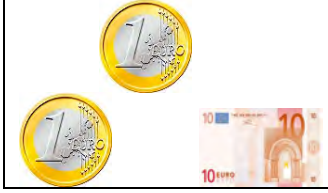	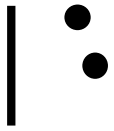	

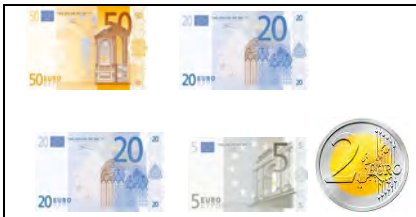		___€ - ___€ =___
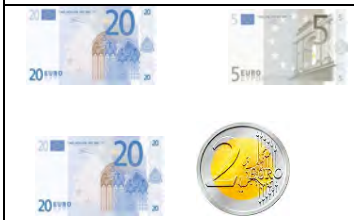		

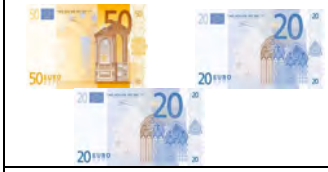		___€ - ___€ =___
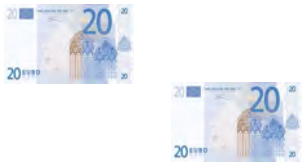		

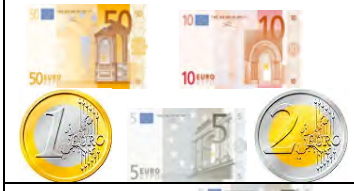		___€ - ___€ =___
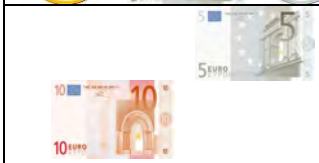		